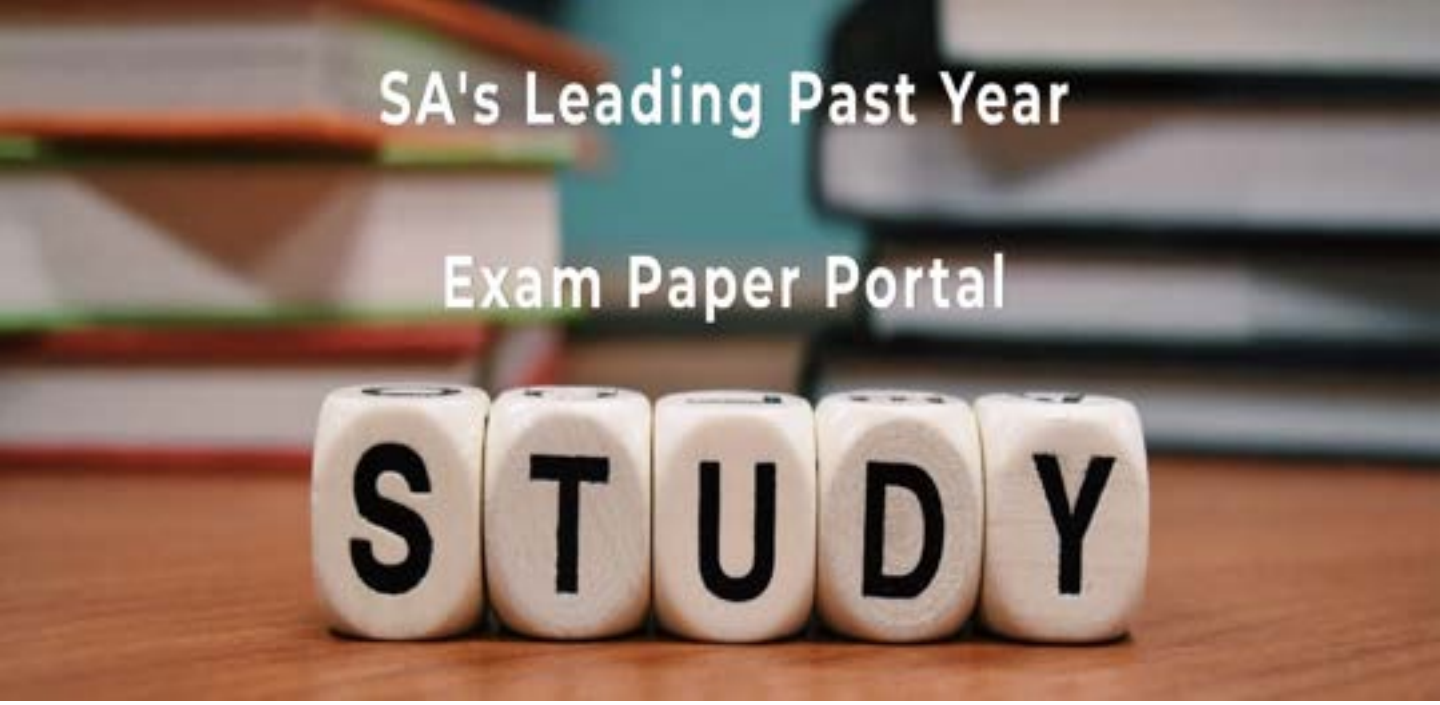

You have Downloaded, yet Another Great Resource to assist you with your Studies ☺

Thank You for Supporting SA Exam Papers

Your Leading Past Year Exam Paper Resource Portal

Visit us @ www.saexampapers.co.za

SA EXAM PAPERS

ISEBE LEMFUNDO LEMPUMA KOLONI
EASTERN CAPE EDUCATION DEPARTMENT
OOS-KAAP ONDERWYSDEPARTEMENT

NASIONALE SENIOR SERTIFIKAAT

GRAAD 12

INGENIEURSGRAFIKA EN -ONTWERP V2

SEPTEMBER 2020

VOORBEREIDINGS EKSAMEN
NASIENRIGLYNE

PUNTE: 200

TYD: 3 uur

Die nasienriglyne bestaan uit 6 bladsye.

Kopiereg voorbehou

VRAAG 1: ANALITIES (MEGANIES)

ANTWOORDE		
1	AMATHOLE	1
2	043 7640 488	1
3	120	1
4	REDDY	1
5	VSK Ø3 GAT IN STAAF	1
6	VERSINK	1
7	OLIE GAT (SMEERMIDDEL)	1
8	VIERKANT	1
9	BRONS	1
10	14	1
11	BO-AANSIG	2
12	VOLSNIT	2
13	HALFSNIT	2
14	GEWENTELDE SNIT	1
15	Ø5	2
	Ø6	2
	Ø2	2
	25 + 195 + 15 = 235	2
16		4
	TOTAAL	**29**

ANTWOORD 16

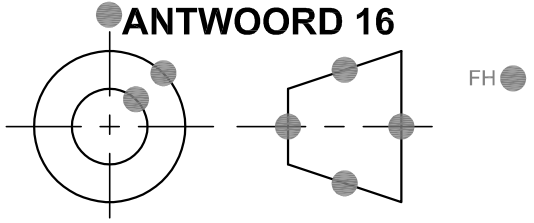

Kopiereg voorbehou

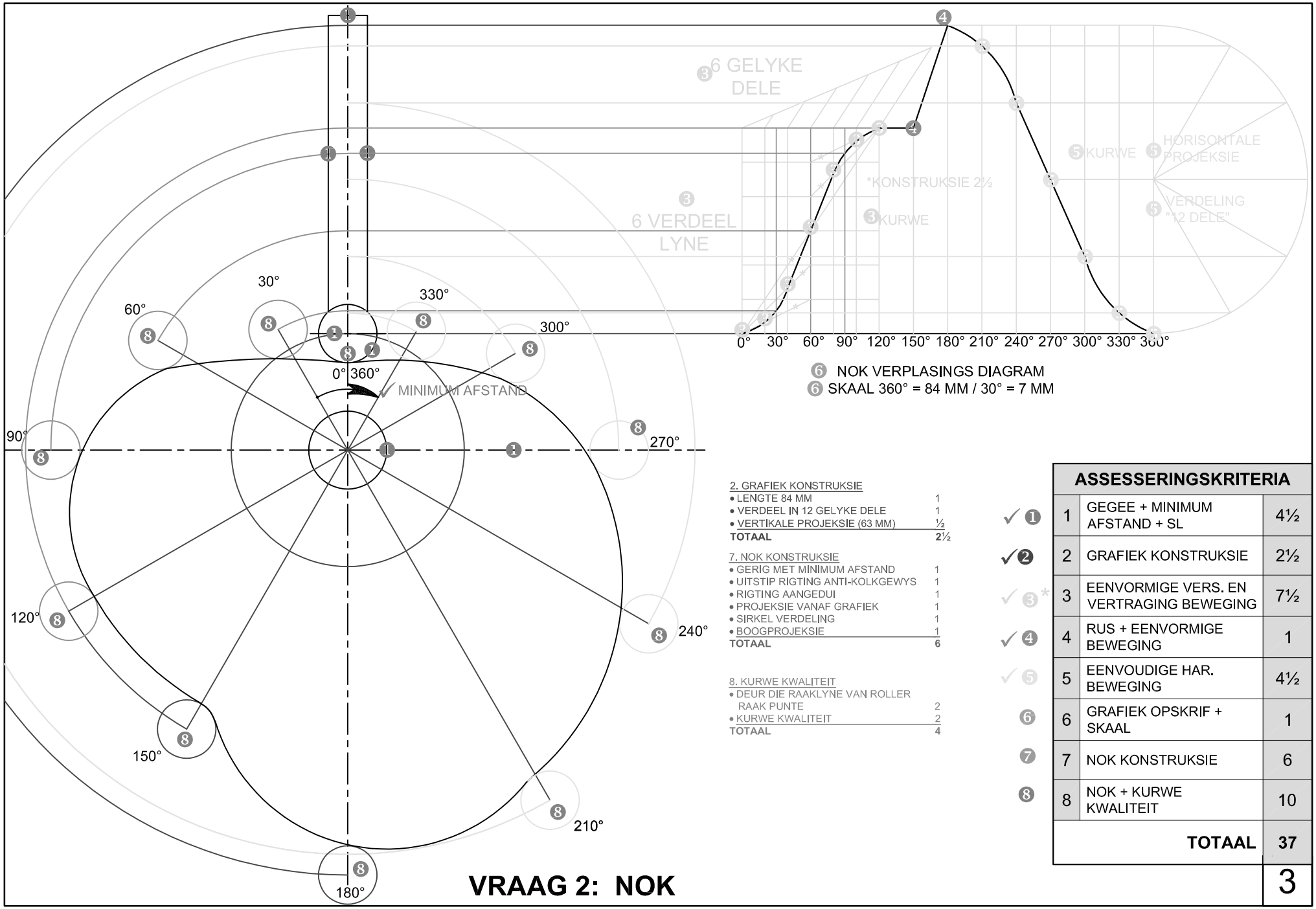

2. GRAFIEK KONSTRUKSIE

• LENGTE 84 MM	1
• VERDEEL IN 12 GELYKE DELE	1
• VERTIKALE PROJEKSIE (63 MM)	½
TOTAAL	**2½**

7. NOK KONSTRUKSIE

• GERIG MET MINIMUM AFSTAND	1
• UITSTIP RIGTING ANTI-KOLKGEWYS	1
• RIGTING AANGEDUI	1
• PROJEKSIE VANAF GRAFIEK	1
• SIRKEL VERDELING	1
• BOOGPROJEKSIE	1
TOTAAL	**6**

8. KURWE KWALITEIT

• DEUR DIE RAAKLYNE VAN ROLLER RAAK PUNTE	2
• KURWE KWALITEIT	2
TOTAAL	**4**

	ASSESSERINGSKRITERIA		
✓ 1	1	GEGEE + MINIMUM AFSTAND + SL	4½
✓ 2	2	GRAFIEK KONSTRUKSIE	2½
✓ 3*	3	EENVORMIGE VERS. EN VERTRAGING BEWEGING	7½
✓ 4	4	RUS + EENVORMIGE BEWEGING	1
✓ 5	5	EENVOUDIGE HAR. BEWEGING	4½
6	6	GRAFIEK OPSKRIF + SKAAL	1
7	7	NOK KONSTRUKSIE	6
8	8	NOK + KURWE KWALITEIT	10
		TOTAAL	**37**

VRAAG 2: NOK

3

VRAAG 3:

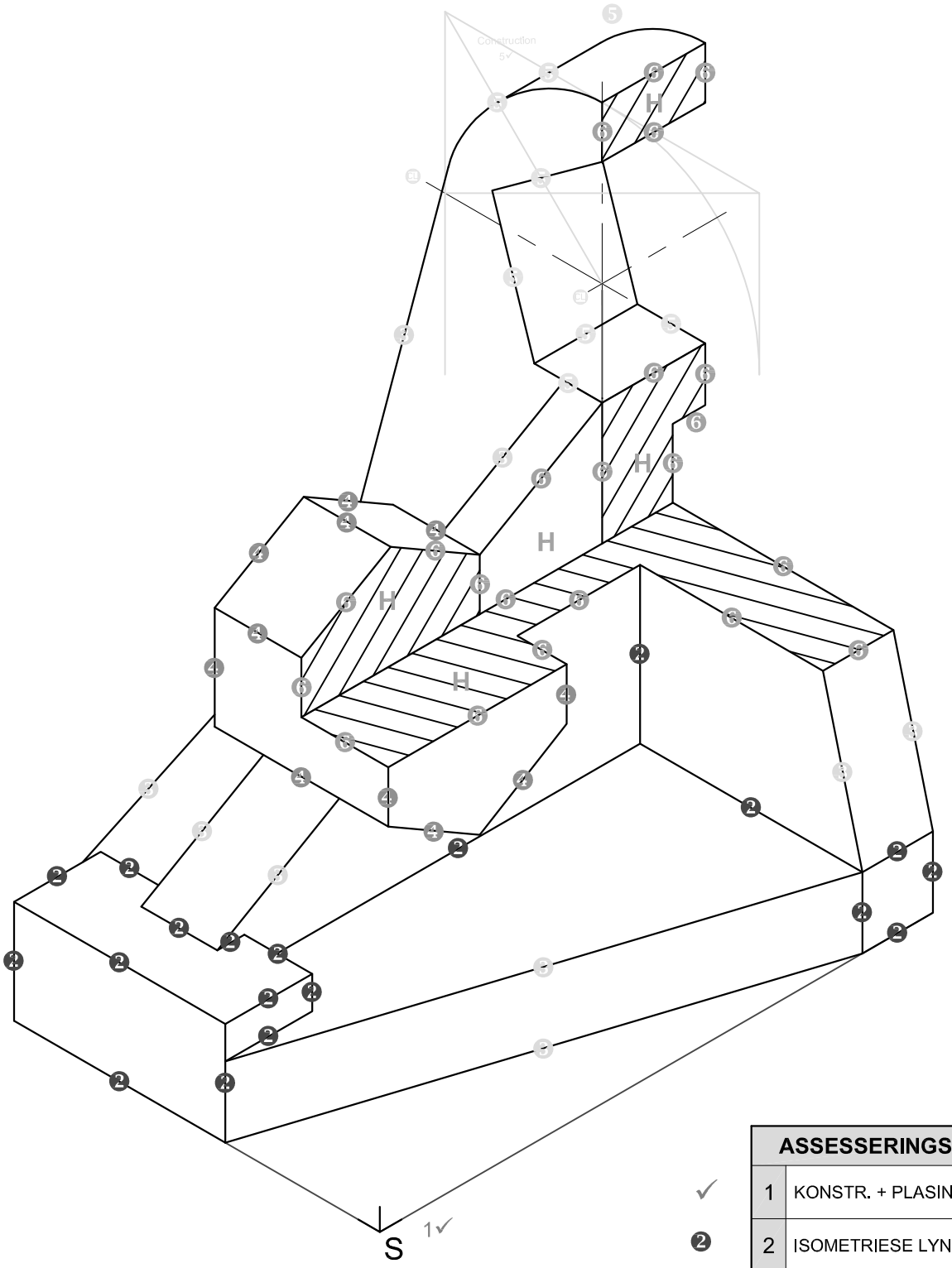

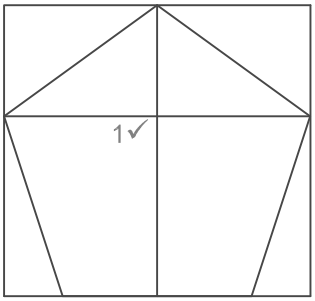

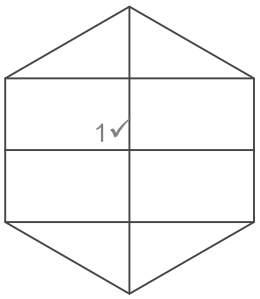

ISOMETRIES

	ASSESSERINGSKRITERIA		
✓	1	KONSTR. + PLASING	3
❷	2	ISOMETRIESE LYNE	$9\frac{1}{2}$
❸	3	WEB	$4\frac{1}{2}$
❹	4	SESHOEK	$5\frac{1}{2}$
❺ ⊡	5	SIRKEL + VYFHOEK	6
❻ H	6	SNYVLAK + ARSERING	$13\frac{1}{2}$
		TOTAAL	**42**

Kopiereg voorbehou

VRAAG 4:

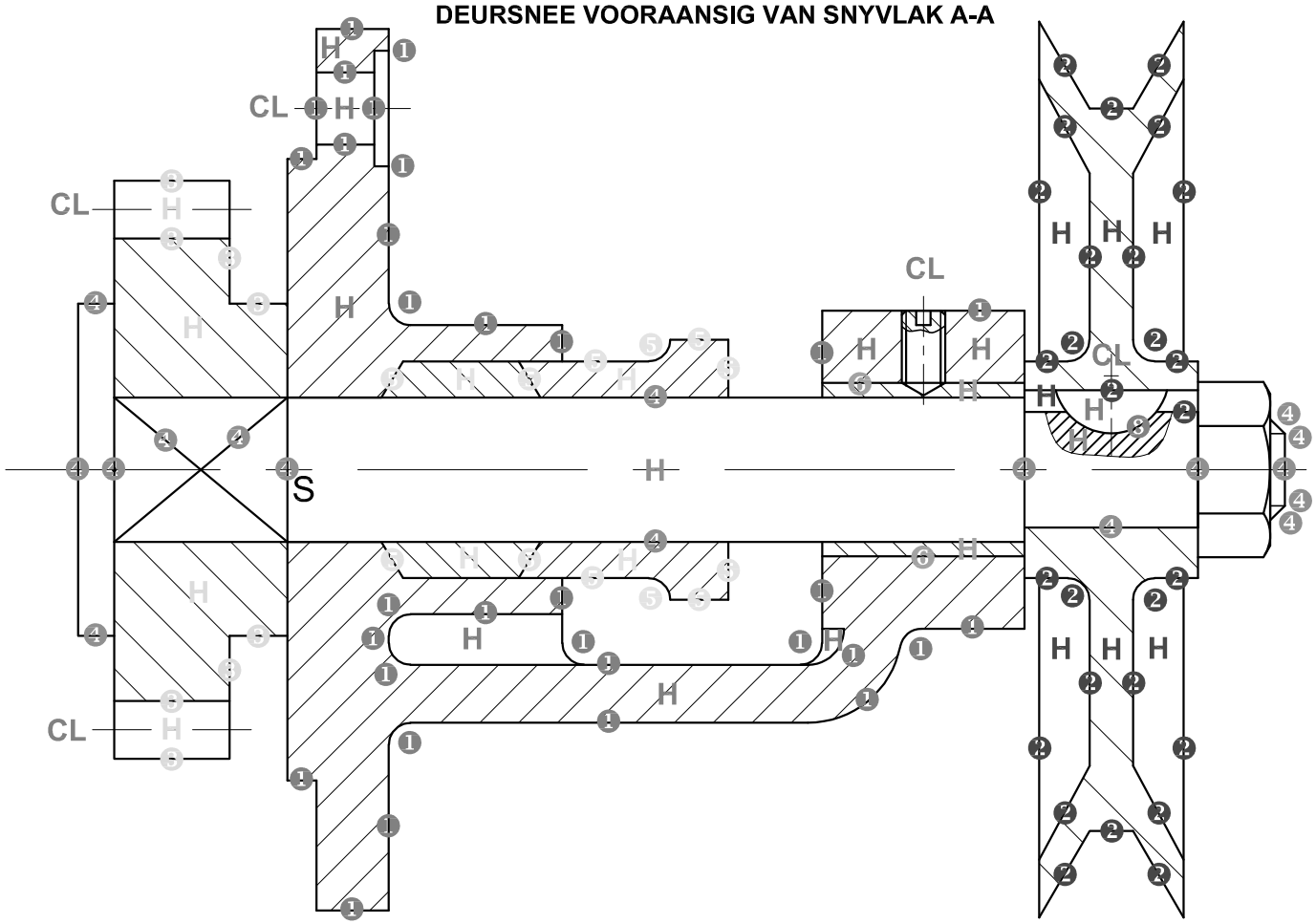

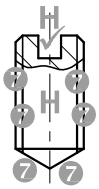

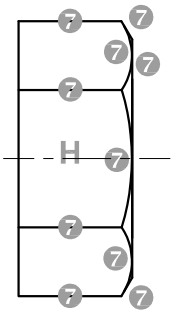

MEGANIESE SAMESTELLING

DEURSNEE VOORAANSIG VAN SNYVLAK A-A

	ASSESSERINGSKRITERIA		
	DEURSNEE VOORAANSIG		
❶ H	1	HULS	20
❷ H	2	KATROL	$17\frac{1}{2}$
❸ H	3	RAT	6
❹ H	4	AS	$9\frac{1}{2}$
❺ H	5	STUT + PAKSTUK	8
❻ H	6	BUS	2
❼ H	7	M14-MOER + GRYPSKROEF	$10\frac{1}{2}$
❽ H	8	SPY	1
CL	9	SENTERLYNE	$2\frac{1}{2}$
	10	SAMESTELLING	$4\frac{1}{2}$
	SUB-TOTAAL		$81\frac{1}{2}$

5

VRAAG 4: MEGANIESE SAMESTELLING

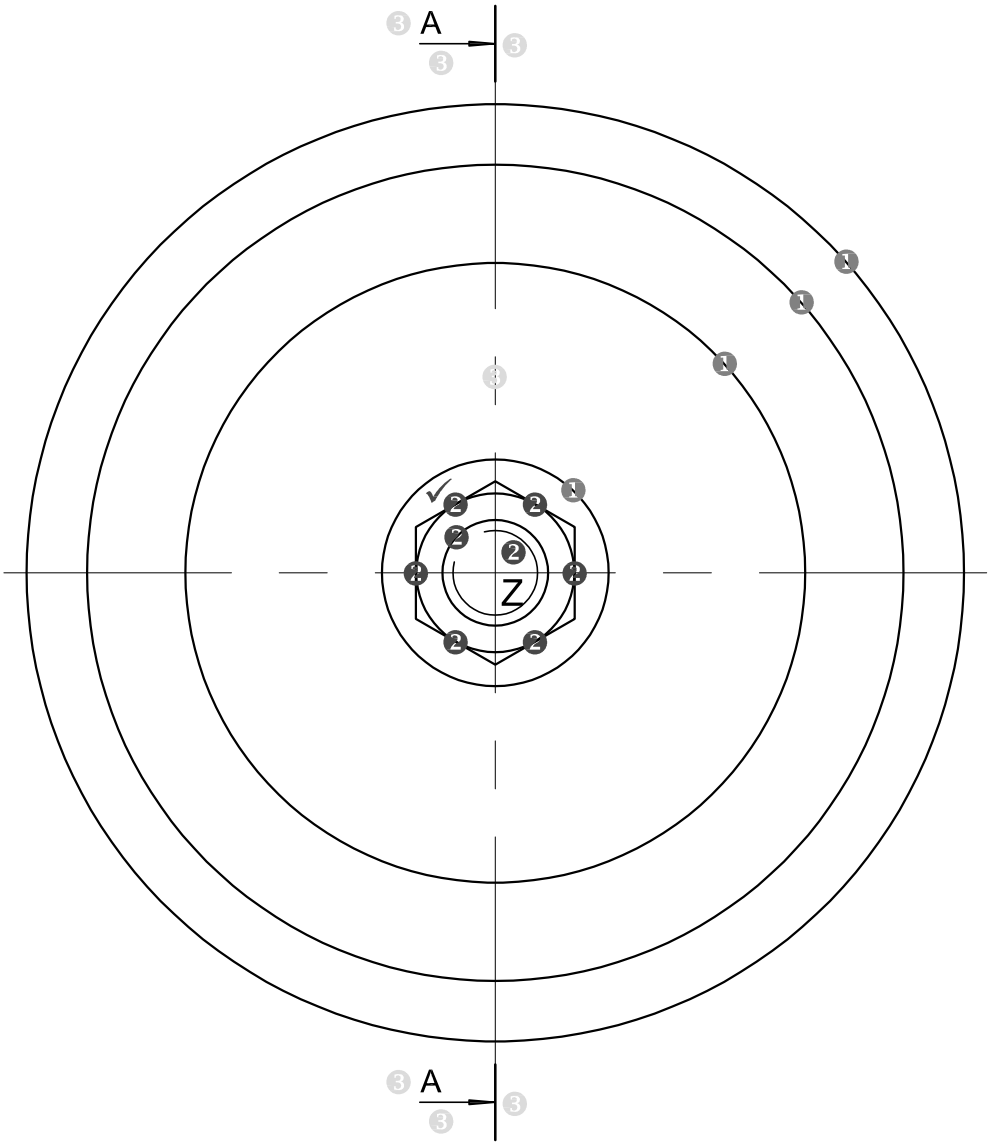

REGTERAANSIG

	ASSESSERINGSKRITERIA		
	REGTERAANSIG		
❶	1	KATROL	2
✓ ❷	2	M14-MOER	5
❸	3	SNYVLAK	$3\frac{1}{2}$
	SUB-TOTAAL		$10\frac{1}{2}$

6

Kopiereg voorbehou